परीक्षा पुस्तिका संख्या
Test Booklet No.

405597

Subject : SOCIAL SCIENCE
विषय : सामाजिक विज्ञान

Test Booklet Code
परीक्षा पुस्तिका संकेत

P

Read carefully the Instructions on the Back Cover of this Test Booklet.
इस परीक्षा पुस्तिका के पिछले आवरण पर दिए गए निर्देशों को ध्यान से पढ़ें ।

Time Allowed : ***2.5*** *Hours*
निर्धारित समय : ***2.5*** *घंटे*

Maximum Marks : ***100***
अधिकतम अंक : ***100***

Important Instructions :

1. **The Answer Sheet is inside this Booklet.** When you are directed to open the Test Booklet, take out the Answer Sheet and fill in the particulars on Side 1 and Side 2 carefully with **blue/black ball point pen only**.
2. This question paper consists of **40** pages and contains **60** multiple choice questions in all.
3. Use blue/black ball point pen only for writing particulars and marking responses in the Answer Sheet.
4. On completion of the test the **candidates must hand over the Answer Sheet to the invigilator in the room/hall. The candidates are allowed to take away this Test Booklet with them.**
5. The candidates should ensure that the Answer Sheet is not folded. Do not make any stray mark on the Answer Sheet.
6. **All** questions are compulsory.
7. The questions are divided into three sections.
8. **Section I** consists of 32 questions (Q. No. 1 to 32) carrying 1 mark each.
9. **Section II** consists of 16 questions (Q. No. 33 to 48) carrying 2 marks each.
10. **Section III** consists of 12 questions (Q. No. 49 to 60) carrying 3 marks each.
11. All three sections have questions based on History, Geography, Political Science and Economics components of the Social Science syllabus for Classes IX and X.
12. **Negative Marking :** Each incorrect answer carries a penality of one third of the weightage to the question.
13. For all types, an unanswered question earns no mark.

Roll Number : The following example illustrates the correct way of writing your Roll Number.

Example : Suppose your roll number is **2093184**. Write it out in the box provided at the top of the grid in the Answer Sheet. Then for every digit in the roll number, fill in the appropriate bubble in the corresponding column, as shown.

2	0	9	3	1	8	4
⓪	●	⓪	⓪	⓪	⓪	⓪
①	①	①	①	●	①	①
●	②	②	②	②	②	②
③	③	③	●	③	③	③
④	④	④	④	④	④	●
⑤	⑤	⑤	⑤	⑤	⑤	⑤
⑥	⑥	⑥	⑥	⑥	⑥	⑥
⑦	⑦	⑦	⑦	⑦	⑦	⑦
⑧	⑧	⑧	⑧	⑧	●	⑧
⑨	⑨	●	⑨	⑨	⑨	⑨

महत्त्वपूर्ण निर्देश :

1. **उत्तर-पत्र इस पुस्तिका के अंदर है ।** जब आपको परीक्षा पुस्तिका खोलने को कहा जाए तब उत्तर-पत्र को बाहर निकालिए तथा साइड-1 व साइड-2 पर सभी प्रविष्टियाँ सावधानी से **केवल नीले/काले बॉल पाइंट पेन** से भरें ।
2. इस प्रश्न पत्र में **40** पृष्ठ हैं जिनमें कुल **60** बहुविकल्पीय प्रश्न हैं ।
3. प्रविष्टियाँ भरने के लिए तथा उत्तर-पत्र पर अपने उत्तर निर्दिष्ट करने के लिए केवल नीले/काले बॉल पाइंट पेन का प्रयोग करें ।
4. परीक्षा की समाप्ति पर **परीक्षार्थी उत्तर-पत्र को परीक्षा कक्ष में निरीक्षक को अवश्य सौंप दें । परीक्षार्थी को परीक्षा पुस्तिका अपने साथ ले जाने की अनुमति है ।**
5. परीक्षार्थी यह सुनिश्चित करें कि उत्तर-पत्र मुड़े नहीं । उत्तर-पत्र पर किसी प्रकार का अवांछित चिह्न अंकित न करें ।
6. **सभी** प्रश्न अनिवार्य हैं ।
7. प्रश्न तीन खण्डों में विभाजित किए गए हैं ।
8. **खण्ड I** 32 प्रश्नों (प्रश्न संख्या 1 से 32) का है । प्रत्येक प्रश्न 1 अंक का है ।
9. **खण्ड II** 16 प्रश्नों (प्रश्न संख्या 33 से 48) का है । प्रत्येक प्रश्न 2 अंक का है ।
10. **खण्ड III** 12 प्रश्नों (प्रश्न संख्या 49 से 60) का है । प्रत्येक प्रश्न 3 अंक का है ।
11. इन तीनों खण्डों के प्रश्न कक्षा IX और X के सामाजिक विज्ञान के निर्धारित पाठ्यक्रम के चारों घटकों – इतिहास, भूगोल, राजनीति विज्ञान और अर्थशास्त्र पर आधारित हैं ।
12. **नकारात्मक अंकन :** प्रत्येक गलत उत्तर के लिए दण्ड स्वरूप सम्बन्धित प्रश्न के अंक भार के एक तिहाई अंक कम कर दिए जाएँगे ।
13. सभी प्रकार के अनुत्तरित प्रश्नों के लिए कोई अंक नहीं दिया जाएगा ।

अनुक्रमांक : नीचे दिए गए उदाहरण में आपको अनुक्रमांक लिखने की सही विधि समझाई गई है ।

उदाहरण : मान लीजिए आपका अनुक्रमांक **2093184** है । उत्तर-पत्र में शीर्ष पर दी गई ग्रिड में इसे लिखिए । इसके पश्चात् अनुक्रमांक के प्रत्येक अंक के लिए, दर्शाए अनुसार, तदनुरूपी कॉलम में दिए गए उपयुक्त गोलों को भरिए ।

2	0	9	3	1	8	4
⓪	●	⓪	⓪	⓪	⓪	⓪
①	①	①	①	●	①	①
●	②	②	②	②	②	②
③	③	③	●	③	③	③
④	④	④	④	④	④	●
⑤	⑤	⑤	⑤	⑤	⑤	⑤
⑥	⑥	⑥	⑥	⑥	⑥	⑥
⑦	⑦	⑦	⑦	⑦	⑦	⑦
⑧	⑧	⑧	⑧	⑧	●	⑧
⑨	⑨	●	⑨	⑨	⑨	⑨

Name of the Candidate (in Capital letters) : _____
परीक्षार्थी का नाम (बड़े अक्षरों में) :

Roll Number (in Figures)
अनुक्रमांक (अंकों में) : | | | | | | | | |

(In Words) (शब्दों में) : _____

Examination Centre Number (परीक्षा केन्द्र क्रमांक) | | | | | | |

Name of Examination Centre (in Capital letters) :
परीक्षा केन्द्र का नाम (बड़े अक्षरों में) : _____

Candidate's Signature :
परीक्षार्थी के हस्ताक्षर : _____

Invigilator's Signature :
निरीक्षक के हस्ताक्षर : _____

Do not open this Test Booklet until you are asked to do so. (इस परीक्षा पुस्तिका को तब तक न खोलें जब तक कहा न जाए ।)

SEAL

SECTION I

This section consists of 32 questions. A correct answer will earn 1 mark and an un-attempted question will not earn any mark. 1/3 mark will be deducted for a wrong answer.

1. A major cause of the Russian Revolution of 1917 was the

(A) existence of sharp economic differences between social classes.

(B) defeat of Germany in the Russian campaign.

(C) marriage of Czar Nicholas II to a German princess.

(D) appeal of Marxism to the Russian nobility.

2. Which factor was responsible for the British confiscation of opium produced in Central India and Rajasthan ?

(A) Many cultivators sold off their crop to local traders.

(B) Opium produced was of inferior quality.

(C) To retain British government's monopoly rights in opium trading.

(D) Peasants refused to sell opium even after taking advances.

3. Cricket in colonial India was organised on the principle of

(A) religion. (B) race and religion.

(C) region. (D) national loyalties.

4. What did the 'domino theory' state ?

(A) Use of nuclear weapons in one country would lead to use in others.

(B) If one country fell to Communism, others nearby would soon follow.

(C) If the economy of one Asian country fell, others nearby would soon follow.

(D) The United States should increase defence spending to cripple the Soviet economy.

5. Which is ***not*** a characteristic feature of a city ?

(A) Hub of political and economic activities

(B) Centre of Trade and Industry

(C) Centre of intellectual activities

(D) Homogeneous population

खण्ड I

इस खण्ड में 32 प्रश्न हैं । सही उत्तर को 1 अंक मिलेगा और अनुत्तरित प्रश्न को कोई अंक नहीं मिलेगा । ग़लत उत्तर के लिए 1/3 अंक काट लिया जाएगा ।

1. 1917 की रूसी क्रांति का प्रमुख कारण था

(A) सामाजिक वर्गों में बहुत बड़ी आर्थिक विषमताओं का होना ।

(B) रूसी अभियान में जर्मनी की पराजय ।

(C) जर्मन राजकुमारी से जार निकोलस II का विवाह ।

(D) रूसी अभिजात वर्ग को मार्क्सवाद की अपील ।

2. मध्य भारत और राजस्थान में पैदा की गई अफ़ीम को अंग्रेज़ों द्वारा ज़ब्त किए जाने के लिए कौन-सा कारण उत्तरदायी था ?

(A) अनेक किसान अपनी फसल स्थानीय व्यापारियों को बेच दिया करते थे ।

(B) उत्पादित अफ़ीम निम्न कोटि की थी ।

(C) अफीम के व्यापार में अंग्रेज़ी सरकार के एकाधिकार को बनाए रखना ।

(D) अग्रिम धनराशि लेकर भी किसानों ने अफ़ीम बेचने से मना कर दिया ।

3. औपनिवेशिक भारत में क्रिकेट का संगठन किस सिद्धांत पर होता था ?

(A) धर्म (B) नस्ल और धर्म

(C) प्रदेश (D) राष्ट्रीय निष्ठा

4. 'प्रभुता के सिद्धांत' का क्या अर्थ था ?

(A) एक देश में परमाणु हथियारों का उपयोग, दूसरे देशों में उपयोग को प्रोत्साहित करेगा ।

(B) यदि एक देश साम्यवादी बन जाता था, तो पड़ोसी देश भी साम्यवादी बन जाते थे ।

(C) यदि किसी एक एशियाई देश की अर्थव्यवस्था बिगड़ जाती थी, तो पड़ोसी देशों में भी ऐसा ही होता था ।

(D) सोवियत अर्थव्यवस्था को पंगु बनाने के लिए, संयुक्त राज्य अमेरिका को अपने सुरक्षा व्यय को बढ़ा देना चाहिए ।

5. कौन-सा लक्षण, नगर का विशिष्ट लक्षण ***नहीं*** है ?

(A) राजनीतिक और आर्थिक क्रियाकलापों का केन्द्र

(B) व्यापार और उद्योग का केन्द्र

(C) बौद्धिक क्रियाकलापों का केन्द्र

(D) समांगी जनसंख्या

6. What was the purpose of the Vernacular Press Act of 1878 ?

(A) To popularize vernacular press.

(B) To supervise vernacular press.

(C) To clamp down and censor native press.

(D) To encourage authors writing in Indian languages.

7. Which of the following was ***not*** a feature of *blandongdiensten* system ?

(A) Right to cultivate forest land

(B) Free labour and buffaloes for cutting forests

(C) Rent exemption

(D) Free labour for transportation

8. While writing, what sort of book did Samuel Richardson conceive of for his 'Pamela' ?

(A) A history of everyday life

(B) A book of letters between two lovers

(C) An instructional manual for manners

(D) A chapbook

9. Which one of the following is ***not*** done by the Constitution ?

(A) It specifies how the government will be constituted.

(B) It generates a degree of trust and coordination that is necessary for different kinds of people to live together.

(C) It lays no limit on the powers of the government.

(D) It expresses the aspirations of the people for creating a good society.

10. Choose the statement which is true about power sharing in modern democracies.

(A) Power is shared by all the members of the ruling party.

(B) Power is not shared among different levels of a government.

(C) Power is shared among different organs of a government.

(D) Power is shared only among those social groups which are represented in the government.

6. सन् 1878 के वर्नाक्यूलर प्रेस ऐक्ट का क्या उद्देश्य था ?

(A) वर्नाक्यूलर प्रेस को लोकप्रिय बनाना ।

(B) वर्नाक्यूलर प्रेस का निरीक्षण करना ।

(C) देशी प्रेस का मुँह बंद रखना ।

(D) भारतीय भाषाओं के लेखकों को प्रोत्साहित करना ।

7. निम्नलिखित में से कौन-सा लक्षण *ब्लैण्डॉगएन्स्टेन* व्यवस्था का ***नहीं*** था ?

(A) वनभूमि में खेती का अधिकार

(B) वनों की कटाई के लिए मुफ़्त श्रमिक तथा भैंसों की व्यवस्था

(C) लगान में छूट

(D) परिवहन के लिए मुफ़्त श्रमिक

8. लिखते समय, सैमुएल रिचर्डसन ने अपनी 'पामेला' के लिए किस प्रकार की पुस्तक की कल्पना की थी ?

(A) जीवन के प्रत्येक दिन का इतिहास

(B) दो प्रेमियों के बीच पत्रों की पुस्तक

(C) आचरण संबंधी निर्देशात्मक नियमों की पुस्तक

(D) चैपबुक

9. संविधान के द्वारा निम्नलिखित में से क्या ***नहीं*** किया जाता ?

(A) यह स्पष्ट करता है कि सरकार का गठन कैसे होगा ?

(B) यह साथ रह रहे विभिन्न लोगों के बीच ज़रूरी भरोसा और सहयोग विकसित करता है ।

(C) यह सरकार की शक्तियों की कोई सीमा तय नहीं करता ।

(D) यह अच्छे समाज के गठन के लिए लोगों की आकांक्षाओं को अभिव्यक्त करता है ।

10. उस कथन को चुनिए जो आधुनिक लोकतंत्र में सत्ता के बँटवारे के विषय में सच है ।

(A) शासक दल के सभी सदस्यों में सत्ता का बँटवारा होता है ।

(B) सरकार के विभिन्न स्तरों में सत्ता का बँटवारा नहीं होता ।

(C) सरकार के विभिन्न अंगों में सत्ता का बँटवारा होता है ।

(D) सत्ता का बँटवारा केवल उन सामाजिक समूहों में होता है, जिनका प्रतिनिधित्व सरकार में होता है ।

11. Which one of the following statements is ***not*** true in the context of India being a secular state ?
   (A) There is no official religion for the Indian State.
   (B) The Constitution does not allow the state to ensure equality within religious communities.
   (C) The Constitution does not allow discrimination on the basis of religion.
   (D) The Constitution provides freedom to all individuals to follow any religion of his/her choice.

12. Democracy does not ensure
   (A) equality before the law of the State.
   (B) equal income to all citizens.
   (C) equality of opportunities to all citizens.
   (D) equal political rights to all citizens.

13. Which one of the following is ***not*** a guiding value of Indian Constitution ?
   (A) Secularism
   (B) Socialism
   (C) Sovereignty
   (D) Non-alignment

14. Which one of the following is a major step towards decentralization ?
   (A) Reservation of seats for women.
   (B) Constitution was amended to hold regular elections to local government bodies.
   (C) Reservation of seats for Scheduled Castes and Scheduled Tribes.
   (D) Creation of State Election Commission to conduct elections.

15. Democracy remains democracy only as long as every citizen has a chance of being
   (A) a part of majority at some point of time.
   (B) undemocratic at some point of time.
   (C) a member of the permanent executive at some point of time.
   (D) dictatorial at some point of time.

16. Which challenge from amongst the following would be the first to be faced by Myanmar, if it opts for democracy in the near future ?
   (A) Challenge of foundation of democracy
   (B) Challenge of deepening of democracy
   (C) Challenge of expansion of democracy
   (D) Challenge of poverty and illiteracy

11. भारत के धर्मनिरपेक्ष राज्य होने के संदर्भ में निम्नलिखित में से कौन-सा कथन सही ***नहीं*** है ?

(A) भारत का कोई राजकीय धर्म नहीं है ।

(B) संविधान धार्मिक समुदायों में समानता सुनिश्चित करने का अधिकार राज्य को नहीं देता है ।

(C) संविधान धर्म के आधार पर भेद-भाव की अनुमति नहीं देता ।

(D) संविधान सभी व्यक्तियों को अपनी पसंद के अनुसार किसी भी धर्म का पालन करने की स्वतंत्रता देता है ।

12. लोकतंत्र क्या सुनिश्चित नहीं करता है ?

(A) राज्य के कानून के सामने समानता ।

(B) सभी नागरिकों के लिए समान आय ।

(C) सभी नागरिकों को समान अवसर ।

(D) सभी नागरिकों को समान राजनीतिक अधिकार ।

13. निम्नलिखित में से कौन-सा भारतीय संविधान का मार्गदर्शक मूल्य ***नहीं*** है ?

(A) धर्मनिरपेक्षता (B) समाजवाद

(C) संप्रभुता (D) गुट-निरपेक्षता

14. विकेन्द्रीकरण की दिशा में उठाए गए निम्नलिखित कदमों में से कौन-सा बड़ा कदम है ?

(A) महिलाओं के लिए सीटों का आरक्षण ।

(B) स्थानीय स्वशासी निकायों के चुनाव नियमित रूप से करवाने के लिए संविधान में संशोधन किया गया ।

(C) अनुसूचित जातियों और अनुसूचित जनजातियों के लिए सीटों का आरक्षण ।

(D) चुनाव करवाने के लिए राज्य चुनाव आयोग का गठन ।

15. लोकतंत्र तभी तक लोकतंत्र है जब तक प्रत्येक नागरिक को यह अवसर प्राप्त है कि वह

(A) किसी न किसी समय पर बहुमत का हिस्सा बन सके ।

(B) किसी न किसी समय पर अलोकतांत्रिक हो सके ।

(C) किसी न किसी समय पर स्थायी कार्यपालिका का सदस्य हो सके ।

(D) किसी न किसी समय पर अधिनायकीय बन सके ।

16. यदि म्याँमार निकट भविष्य में लोकतंत्र को अपनाता है तो उसके सामने निम्नलिखित चुनौतियों में से सबसे पहली चुनौती कौन-सी होगी ?

(A) लोकतंत्र के बुनियादी आधार की चुनौती

(B) लोकतंत्र को मजबूत करने की चुनौती

(C) लोकतंत्र के विस्तार की चुनौती

(D) गरीबी और निरक्षरता की चुनौती

17. Identify the group of states which has neither international boundaries nor coastlines.
(A) Jharkhand, Chhattisgarh and Odisha
(B) Haryana, Bihar and Rajasthan
(C) Haryana, Jharkhand and Chhattisgarh
(D) Madhya Pradesh, Jharkhand and Meghalaya

18. India lies approximately between 68° E and 98° E longitudes. Suppose the Sun rises at 4 A.M. at the easternmost horizon of the country, what time will the Sun rise at the place which lies at 83° E ?
(A) 6 A.M. (B) 5 A.M.
(C) 4 : 30 A.M. (D) 5 : 30 A.M.

19. Which one of the following tributaries meets the Ganga river on its right bank ?
(A) Yamuna (B) Ghaghara
(C) Gandak (D) Kosi

20. Which one of the following is a feature of tropical deciduous forests of India ?
(A) Rosewood, rubber and cinchona are the commercially important trees of these forests.
(B) They are most widespread forests.
(C) They are found in areas of heavy rainfall.
(D) Rhinoceros is a famous wild animal of these forests.

21.

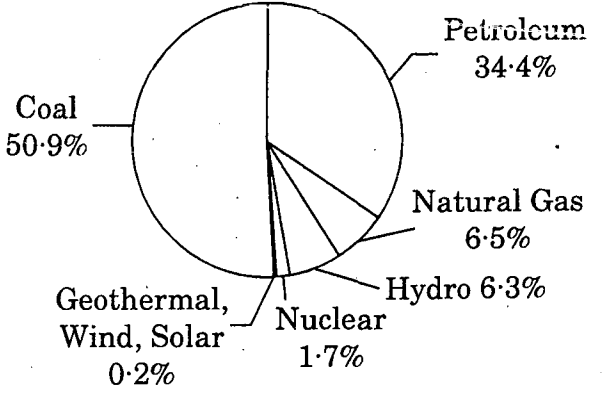

Study the following diagram and answer the question that follows :
India's Fuel Share of Energy Consumption, 2001(Btu)

What is the share of non-conventional sources in the total fuel share of energy consumption in the country ?
(A) 50·9% (B) 85·3%
(C) 8·2% (D) 1·9%

17. राज्यों के उस समूह को पहचानिए, जिनकी न अंतर्राष्ट्रीय सीमाएँ हैं और न ही तट-रेखा ।

(A) झारखंड, छत्तीसगढ़ और ओडिशा

(B) हरियाणा, बिहार और राजस्थान

(C) हरियाणा, झारखंड और छत्तीसगढ़

(D) मध्य प्रदेश, झारखंड और मेघालय

18. भारत लगभग 68° पू. तथा 98° पू. देशान्तरों के मध्य स्थित है । मान लीजिए देश के पूर्वतम क्षितिज पर सूर्य 4 बजे प्रातः निकलता है, तो उस स्थान पर सूरज किस समय निकलेगा, जो 83° पू. पर स्थित है ?

(A) 6 बजे प्रातः (B) 5 बजे प्रातः

(C) 4 : 30 बजे प्रातः (D) 5 : 30 बजे प्रातः

19. निम्नलिखित में से कौन-सी सहायक नदी गंगा नदी के दाहिने तट पर मिलती है ?

(A) यमुना (B) घाघरा

(C) गंडक (D) कोसी

20. निम्नलिखित में से कौन-सा लक्षण भारत के उष्णकटिबंधीय पर्णपाती वन का है ?

(A) रोज़वुड, रबड़ और सिनकोना व्यापारिक दृष्टि से इन वनों के महत्त्वपूर्ण वृक्ष हैं ।

(B) वे भारत के सबसे बड़े क्षेत्र में फैले हुए वन हैं ।

(C) वे भारी वर्षा के क्षेत्रों में पाए जाते हैं ।

(D) गैंडा इन वनों का प्रसिद्ध वन्य प्राणी है ।

21.

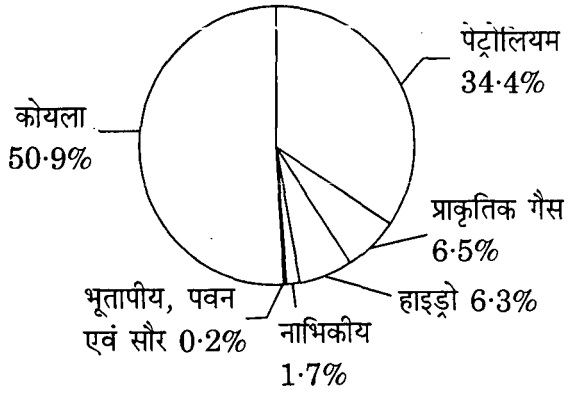

निम्नलिखित आरेख का अध्ययन कीजिए और उसके नीचे दिए गए प्रश्न का उत्तर दीजिए :

भारत के ऊर्जा उपभोग की ईंधन साझेदारी, 2001 (Btu)

देश में ऊर्जा उपभोग के कुल ईंधन में, ग़ैर-परंपरागत साधनों का कितना हिस्सा है ?

(A) 50·9% (B) 85·3%

(C) 8·2% (D) 1·9%

FOR VISUALLY IMPAIRED CANDIDATES ONLY

Which source of energy forms a small but important source of energy in India today ?

(A) Wind Energy (B) Geothermal Energy

(C) Solar Energy (D) Tidal Energy

22. If you are travelling along India's coastline from Gujarat to Odisha, in which order will you approach the sea ports ?

(A) Kandla, Kochi, Vishakhapatnam, Paradip

(B) Kochi, Kandla, Paradip, Vishakhapatnam

(C) Kandla, Paradip, Vishakhapatnam, Kochi

(D) Paradip, Vishakhapatnam, Kandla, Kochi

23.

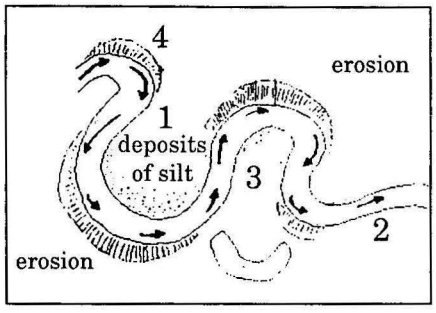

Study the following diagram and identify the places where other ox-bow lakes will form :

(A) 2, 4 (B) 1, 3

(C) 1, 4 (D) 2, 3

FOR VISUALLY IMPAIRED CANDIDATES ONLY

A feature formed in the middle course of Ganga Plain is called :

(A) Terrace (B) Ox-bow Lake

(C) Delta (D) Waterfall

24. The fall in growth rate does not really ensure the decline in population in India, as the population replacement rate is still high in states with large population. What is the best approach to ensure a reasonable replacement rate in future ?

(A) Scholarships for girls, employment and training for girls.

(B) More primary health centres and mid-day meals.

(C) Education for all and higher marriage age for girls.

(D) More reservation of seats for women in local government bodies.

केवल दृष्टिबाधित परीक्षार्थियों के लिए

आज भारत में ऊर्जा का कौन-सा साधन, ऊर्जा का छोटा किन्तु महत्त्वपूर्ण साधन है ?

(A) पवन ऊर्जा (B) भू-तापीय ऊर्जा

(C) सौर ऊर्जा (D) ज्वारीय ऊर्जा

22. यदि आप भारत की तट-रेखा के साथ-साथ गुजरात से ओडिशा तक की यात्रा कर रहे हैं, तो आप किस क्रम में समुद्री पत्तनों पर पहुँचेंगे ?

(A) काँडला, कोच्चि, विशाखापत्तनम्, पाराद्वीप

(B) कोच्चि, काँडला, पाराद्वीप, विशाखापत्तनम्

(C) काँडला, पाराद्वीप, विशाखापत्तनम्, कोच्चि

(D) पाराद्वीप, विशाखापत्तनम्, काँडला, कोच्चि

23.

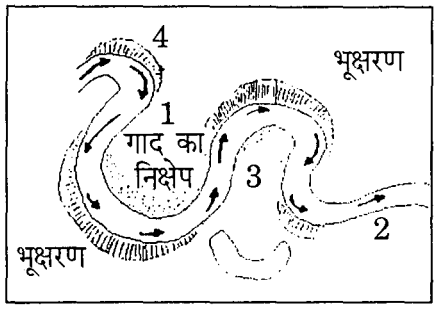

नीचे दिए गए आरेख का अध्ययन कीजिए और उन स्थानों को पहचानिए जहाँ दूसरी गोखुर झीलें बन जाएँगी :

(A) 2, 4 (B) 1, 3

(C) 1, 4 (D) 2, 3

केवल दृष्टिबाधित परीक्षार्थियों के लिए

गंगा के मैदान के मध्य भाग में बने लक्षण को क्या कहते हैं ?

(A) वेदिका (B) गोखुर झील

(C) डेल्टा (D) जलप्रपात

24. वृद्धि दर का कम होना भारत की जनसंख्या के वास्तविक रूप में घटने को सुनिश्चित नहीं करता है, क्योंकि विशाल जनसंख्या वाले राज्यों में प्रतिस्थापन दर अब भी ऊँची है । भविष्य में तर्कसंगत प्रतिस्थापन दर सुनिश्चित करने के लिए कौन-सा तरीका सबसे अच्छा है ?

(A) लड़कियों को छात्रवृत्तियाँ, रोजगार तथा प्रशिक्षण ।

(B) और अधिक प्राथमिक स्वास्थ्य केन्द्र तथा दोपहर का भोजन ।

(C) सभी को शिक्षा तथा लड़कियों के विवाह की अधिक आयु ।

(D) स्थानीय स्वशासी निकायों में महिलाओं की सीटों में और अधिक आरक्षण ।

25. Why is it necessary to increase the expenditure on education ?

(A) Government has enormous money to spend.

(B) To help people running educational institutions earn better.

(C) To make people a productive asset for the nation.

(D) To employ more people in educational institutions.

26. What aspects are generally considered while fixing the poverty line ?

(A) Minimum level of food requirement

(B) Fulfilment of basic needs

(C) Minimum requirement of clothing

(D) Adequate housing

27. What does it imply if the Per Capita Income of two countries is identical ?

(A) Population of the countries is the same

(B) Ratio of Population to GDP is the same

(C) Ratio of GDPs of the countries is the same

(D) Ratio of GDP to Population is the same

28. Which of the following documents are an essential requirement for getting a housing loan for construction ?

(A) Land ownership papers

(B) Proof of educational degree

(C) Undertaking by a guarantor

(D) Proof of income

29. Which of the following has enabled the consumers to represent in the consumer courts ?

(A) Right to Choose

(B) Consumer Protection Act

(C) Right to Consumer Education

(D) Right to Information

25. शिक्षा पर व्यय में वृद्धि क्यों आवश्यक है ?

(A) सरकार के पास खर्च करने के लिए बहुत सारा धन है ।

(B) शिक्षा संस्थान चलाने वाले लोगों को अधिक कमाई करने में सहायता करना ।

(C) राष्ट्र के लिए लोगों को अधिक उत्पादक परिसंपत्ति बनाना ।

(D) शिक्षा संस्थानों में अधिक लोगों को रोजगार देना ।

26. निर्धनता की रेखा तय करते समय सामान्यतया किन पक्षों पर विचार किया जाता है ?

(A) खाद्य आवश्यकता का न्यूनतम स्तर

(B) आधारभूत आवश्यकताओं की पूर्ति

(C) वस्त्रों की न्यूनतम आवश्यकता

(D) पर्याप्त आवास

27. दो देशों में प्रति-व्यक्ति आय समान होने से क्या अर्थ निकलता है ?

(A) देशों की जनसंख्या समान है ।

(B) जनसंख्या तथा सकल घरेलू उत्पाद में अनुपात समान है ।

(C) देशों के सकल घरेलू उत्पादों का अनुपात समान है ।

(D) सकल घरेलू उत्पाद तथा जनसंख्या में अनुपात समान है ।

28. मकान बनाने के लिए ऋण हेतु निम्नलिखित में से कौन-सा दस्तावेज अनिवार्य है ?

(A) भूमि के स्वामित्व के दस्तावेज

(B) शैक्षिक योग्यता का प्रमाण

(C) गारंटीकर्ता द्वारा जिम्मेवारी

(D) आय का प्रमाण

29. निम्नलिखित में से किसने उपभोक्ताओं को उपभोक्ता अदालत में प्रतिनिधित्व करने के योग्य बनाया है ?

(A) चयन का अधिकार

(B) उपभोक्ता सुरक्षा अधिनियम

(C) उपभोक्ता शिक्षा का अधिकार

(D) सूचना पाने का अधिकार

30. There are two statements, one labelled as Assertion (A) and other labelled as Reason (R).

Assertion (A) : Most cultivable lands in India are already put into use.

Reason (R) : Farmers have constraints to expand the area under cultivation.

(A) (R) is true but (A) is not true.

(B) (A) is true but (R) is not true.

(C) Both (A) and (R) are true and (A) is the appropriate reason for (R).

(D) Both (A) and (R) are true but (A) is not the appropriate reason for (R).

31. The following three farms produced sugarcane on 4 acres of land each. Which of the following worked under disguised unemployment ?

Farm	Production (in tonnes)	Number of workers
Farm A	20	40
Farm B	24	80
Farm C	24	60

(A) Farm B and C

(B) Farm A and B

(C) Farm A and C

(D) Farm A, B and C

32. Which one of the following will ***not*** be a consequence, if literacy levels in the country are improved ?

(A) Participation of women in the workforce will increase.

(B) Birth rate will increase.

(C) Infant Mortality Rate will decrease.

(D) Life expectancy rate will rise.

30. दो कथन हैं, एक को दृढ़कथन (A) का नाम दिया गया है और दूसरे को तर्क (R) कहा गया है ।

दृढ़कथन (A) : भारत में अधिकतर कृषि-योग्य भूमि को अब तक उपयोग में लाया जा चुका है ।

तर्क (R) : कृषि के अंतर्गत क्षेत्र को बढ़ाने में किसानों के समक्ष बाध्यताएँ हैं ।

(A) (R) सही है किन्तु (A) ग़लत है ।

(B) (A) सही है किन्तु (R) ग़लत है ।

(C) (A) और (R) दोनों सही हैं और (A), (R) के लिए उपयुक्त तर्क है ।

(D) (A) और (R) दोनों सही हैं किन्तु (A), (R) के लिए उपयुक्त तर्क नहीं है ।

31. निम्नलिखित तीन फार्मों ने चार-चार एकड़ भूमि पर गन्ना पैदा किया । निम्नलिखित में से किसने प्रच्छन्न बेरोजगारी के अंतर्गत काम किया ?

फार्म	उत्पादन (टनों में)	मज़दूरों की संख्या
फार्म A	20	40
फार्म B	24	80
फार्म C	24	60

(A) फार्म B और C

(B) फार्म A और B

(C) फार्म A और C

(D) फार्म A, B और C

32. यदि देश में साक्षरता के स्तर में सुधार हो जाए, तो निम्नलिखित में से कौन-सा परिणाम ***नहीं*** होगा ?

(A) श्रम शक्ति में महिलाओं की सहभागिता बढ़ेगी ।

(B) जन्म-दर बढ़ेगी ।

(C) शिशु मृत्यु-दर घटेगी ।

(D) जीवन प्रत्याशा दर बढ़ेगी ।

SECTION II

This section contains 16 questions. A correct answer will earn 2 marks and an un-attempted question will not earn any mark. 2/3 mark will be deducted for a wrong answer.

33. Read both the statements and find the most appropriate reason for these developments :

I. Like the Maasais, other pastoral groups were also forced to live within the confines of special reserves. The boundaries of these reserves became the limits within which they could now move.

II. In 1871, the colonial government in India passed the Criminal Tribes Act. Once this Act came into force, these communities were expected to live only in notified village settlements.

(A) The colonial powers encouraged local peasant communities to expand cultivation.

(B) They wanted pastoralists now to enter the reserves; they could hunt animals and graze their herds in these areas.

(C) They wanted the pastoralists should remain in an area where forage was available.

(D) The colonial officials were suspicious of nomadic people.

34. In 1805, a British official, Benjamin Heyne, listed the manufactures of Bangalore which included the following :

- Women's cloth of different musters and names
- Coarse chintz
- Muslin
- Silk cloth

Of this list, which kind of cloth would have definitely fallen out of use in the early 1900s and why ?

(A) Of the given list Chintz cloth would have definitely fallen out of use because they were only for export as they were very popular in England.

(B) Of the given list, silk cloth would have definitely fallen out of use because of the patriotic zeal that was aroused in the people due to the Swadeshi movement in 1905.

(C) Of the given list, muslin would have definitely fallen out of use because during Swadeshi movement, Dacca was in a state of turmoil in 1905.

(D) Lord Curzon decided to partition Bengal, and this gave birth to a nationalist sentiment that urged people to boycott British goods. Women were then encouraged to use homespun cloth especially silks.

खण्ड II

इस खण्ड में 16 प्रश्न हैं । सही उत्तर को दो अंक मिलेंगे और अनुत्तरित प्रश्न को कोई अंक नहीं मिलेगा । ग़लत उत्तर के लिए 2/3 अंक काट लिया जाएगा ।

33. दोनों कथनों को पढ़िए और इन गतिविधियों के लिए सबसे उपयुक्त तर्क खोजिए :

I. मासाइयों की तरह, अन्य चरवाहों को भी विशेष आरक्षित इलाकों की सीमाओं में रहने के लिए बाध्य कर दिया गया । अब ये समुदाय इन इलाकों की सीमाओं के पार आ-जा नहीं सकते थे ।

II. 1871 में, भारत की औपनिवेशिक सरकार ने अपराधी जनजाति अधिनियम पारित किया । इस कानून के लागू होते ही ऐसे सभी समुदायों को कुछ खास अधिसूचित ग्रामीण बस्तियों में बस जाने के लिए कहा गया ।

(A) औपनिवेशिक ताकतों ने स्थानीय कृषक समुदायों को कृषि के विस्तार के लिए प्रोत्साहित किया ।

(B) वे चाहते थे कि चरवाहे अब आरक्षित क्षेत्रों में जाएँ; जीवों का शिकार करें और अपने झुंडों को इन क्षेत्रों में चराएँ ।

(C) वे चाहते थे कि चरवाहे उस क्षेत्र में रहें जहाँ चारा उपलब्ध है ।

(D) औपनिवेशिक अधिकारी घूमन्तु लोगों को संदेह की नजर से देखते थे ।

34. 1805 में, अंग्रेज़ अफसर बेंजामिन हाइन ने, बैंगलोर के उत्पादों की एक सूची बनाई, जिसमें निम्नलिखित शामिल थे :

- अलग-अलग क़िस्म और नाम वाले जनाना कपड़े
- मोटी छींट
- मलमल
- रेशमी कपड़े

1900 के प्रारंभिक वर्षों में इस सूची में से किस प्रकार के कपड़े का उपयोग निश्चित रूप से बंद हो गया होगा और क्यों ?

(A) दी गई सूची में से छींट के कपड़े का उपयोग निश्चित रूप से बंद हो गया होगा, क्योंकि वे केवल निर्यात के लिए थे और वे इंगलैंड में बहुत लोकप्रिय थे ।

(B) दी गई सूची में से रेशमी कपड़े का उपयोग निश्चित रूप से बंद हो गया होगा, क्योंकि 1905 में स्वदेशी आंदोलन के कारण लोगों में देशभक्ति का उत्साह जग गया था ।

(C) दी गई सूची में से मलमल का उपयोग निश्चित् रूप से बंद हो गया होगा क्योंकि 1905 में स्वदेशी आंदोलन के दौरान, ढाका में अशांति की स्थिति थी ।

(D) लॉर्ड कर्जन ने बंगाल के विभाजन का निर्णय ले लिया था । इससे राष्ट्रवादी भावना भड़क उठी थी, जिसने लोगों से ब्रिटिश वस्तुओं के बहिष्कार का आग्रह किया और तब महिलाओं को हथकरघे पर बने कपड़ों, विशेष रूप से रेशमी कपड़ों के उपयोग के लिए प्रोत्साहित किया ।

35. There are two statements, one labelled as Assertion (A) and other labelled as Reason (R).

Assertion (A) : There was a countrywide agitation against Simon Commission.

Reason (R) : The Simon Commission did not have a single Indian member.

Select the correct option :

(A) (A) and (R) are true but (R) is not the correct explanation of (A).

(B) (A) and (R) are true and (R) is the correct explanation of (A).

(C) (A) is true but (R) is false.

(D) (A) is false but (R) is true.

36. Which two statements bring out the spirit of Jane Austen's novel, 'Pride and Prejudice' ?

I. Dominated by customs, manners, conventional behaviour and habits of a particular class.

II. Transcends sentiments into myth-making.

III. A female quest for individualization.

IV. Often concerned with courtship and marriage.

(A) II and IV (B) III and IV

(C) I and IV (D) II and III

37. Choose the two statements from the following that describe the true condition in South Africa before the acceptance of democratic constitution :

I. Apartheid system unique to South Africa was prevalent.

II. All the Whites did not have voting rights.

III. Nelson Mandela spent about 2 years of his life in prison.

IV. Non-whites were forbidden from living in White areas.

(A) II and IV (B) II and III

(C) III and IV (D) I and IV

35. दो कथन हैं, एक को दृढ़कथन (A) का नाम दिया गया है और दूसरे को तर्क (R) कहा गया है ।

दृढ़कथन (A) : साइमन कमीशन के विरोध में देश भर में आंदोलन हुआ ।

तर्क (R) : साइमन कमीशन में एक भी भारतीय सदस्य नहीं था ।

सही विकल्प चुनिए :

(A) (A) और (R) सही हैं, किन्तु (R), (A) का सही स्पष्टीकरण नहीं है ।

(B) (A) और (R) सही हैं, और (R), (A) का सही स्पष्टीकरण है ।

(C) (A) सही है किन्तु (R) ग़लत है ।

(D) (A) ग़लत है किन्तु (R) सही है ।

36. कौन-से दो कथन जेन ऑस्टिन के उपन्यास 'प्राइड एंड प्रेज्युडिस' के अभिप्राय को व्यक्त करते हैं ?

I. एक वर्ग विशेष के रीति-रिवाज, आचरण, परम्परागत व्यवहार और आदतों से प्रभावित ।

II. भावनाओं को मिथकों में बदल देता है ।

III. नारी द्वारा व्यष्टिकरण की खोज ।

IV. प्रायः प्रणय-निवेदन और विवाह से सम्बन्धित ।

(A) II और IV (B) III और IV

(C) I और IV (D) II और III

37. निम्नलिखित में से उन दो कथनों को चुनिए जो लोकतांत्रिक संविधान की स्वीकृति से पहले की दक्षिण अफ्रीका की सही दशा का वर्णन करते हैं :

I. दक्षिण अफ्रीका में रंगभेद की एकमात्र व्यवस्था प्रचलित थी ।

II. सभी गोरों को वोट देने का अधिकार नहीं था ।

III. नेल्सन मंडेला को अपने जीवन के लगभग 2 वर्ष जेल में बिताने पड़े ।

IV. अश्वेतों का श्वेतों के क्षेत्रों में रहना वर्जित था ।

(A) II और IV (B) II और III

(C) III और IV (D) I और IV

38. In which two of the following fields have democracies ***not*** been very successful ?

I. Eliminating the economic inequalities.

II. Holding regular elections.

III. Ensuring freedom to its citizens.

IV. Fulfilling the demands of the people.

(A) I and IV (B) II and IV

(C) II and III (D) III and IV

39. Choose from the following, the necessary two conditions for a democratic election :

I. There should be universal adult franchise.

II. Only educated people should have the right to vote.

III. Only national political parties should be allowed to contest.

IV. Elections should be held regularly as per laid norms.

(A) I and III (B) I and IV

(C) I and II (D) II and III

40. Which two of the following factors are helping to break down the old notion of Caste Hierarchy in India ?

I. Large scale urbanisation and migration of rural population to urban areas.

II. Strict rules and regulations regarding the working population.

III. Weakening of the position of landlords in the villages.

IV. Positive role of political parties.

(A) II and IV (B) I and IV

(C) I and III (D) II and III

38. निम्नलिखित में से किन दो क्षेत्रों में लोकतंत्र बहुत सफल ***नहीं*** हुए हैं ?

I. आर्थिक असमानताएँ मिटाना ।

II. नियमित चुनाव करवाना ।

III. अपने नागरिकों के लिए स्वतंत्रता सुनिश्चित करना ।

IV. लोगों की माँगों को पूरा करना ।

(A) I और IV (B) II और IV

(C) II और III (D) III और IV

39. लोकतांत्रिक चुनावों के लिए आवश्यक दो शर्तों को निम्नलिखित में से चुनिए :

I. प्रत्येक वयस्क को मत देने का अधिकार हो ।

II. केवल शिक्षित व्यक्तियों को ही मताधिकार होना चाहिए ।

III. केवल राष्ट्रीय राजनीतिक दलों को ही चुनाव लड़ने की अनुमति हो ।

IV. चुनाव नियमित रूप से नियमानुसार करवाए जाएँ ।

(A) I और III (B) I और IV

(C) I और II (D) II और III

40. निम्नलिखित में से कौन-से दो कारक भारत में जाति व्यवस्था की पुरानी रीति को खत्म करने में मददगार हैं ?

I. बड़े पैमाने पर नगरीकरण तथा ग्रामीण जनसंख्या का नगरीय क्षेत्रों में प्रवास ।

II. कार्यरत जनसंख्या के लिए कठोर नियम और नियंत्रण ।

III. गाँवों में भूस्वामियों की प्रतिष्ठा घटना ।

IV. राजनीतिक दलों की सकारात्मक भूमिका ।

(A) II और IV (B) I और IV

(C) I और III (D) II और III

41. Which two reasons are responsible for decline of per capita water availability in India ?

I. Large and growing population

II. Unequal access to water

III. Mismanagement

IV. Bad quality of water

(A) III and IV (B) II and III

(C) I and II (D) I and IV

42. Which two stations have more rain in June than in July ?

(A) Jaipur and Lucknow

(B) Shillong and Jaipur

(C) Thiruvananthapuram and Shillong

(D) Thiruvananthapuram and Lucknow

43. What is the process by which the following feature was formed ?
Three parallel ranges, high snow covered peaks, deep valleys with swift flowing long rivers that originate from glaciers.

(A) Divergence of plates

(B) Convergence of plates

(C) Transform movement of plates

(D) Volcanic activity with collision of plates

41. भारत में प्रतिव्यक्ति जल की उपलब्धि में कमी के लिए कौन-से दो कारण उत्तरदायी हैं ?

I. विशाल और बढ़ती जनसंख्या

II. जल की असमान उपलब्धता

III. कुप्रबंधन

IV. जल की खराब गुणवत्ता

(A) III और IV (B) II और III

(C) I और II (D) I और IV

42. कौन-से दो स्थानों पर जुलाई की तुलना में जून में अधिक वर्षा होती है ?

(A) जयपुर और लखनऊ

(B) शिलाँग और जयपुर

(C) तिरुवनंतपुरम् और शिलाँग

(D) तिरुवनंतपुरम् और लखनऊ

43. किस प्रक्रिया के द्वारा निम्नलिखित लक्षण का निर्माण हुआ था ?
तीन समान्तर शृंखलाएँ, बर्फ से ढकी ऊँची चोटियाँ, गहरी घाटियाँ जिनसे होकर हिमानियों से निकलने वाली लंबी नदियाँ बहती हैं ।

(A) प्लेटों का अपसार

(B) प्लेटों का अभिसार

(C) प्लेटों की रूपांतर गति

(D) प्लेटों के टकराने से ज्वालामुखीय क्रिया

44.

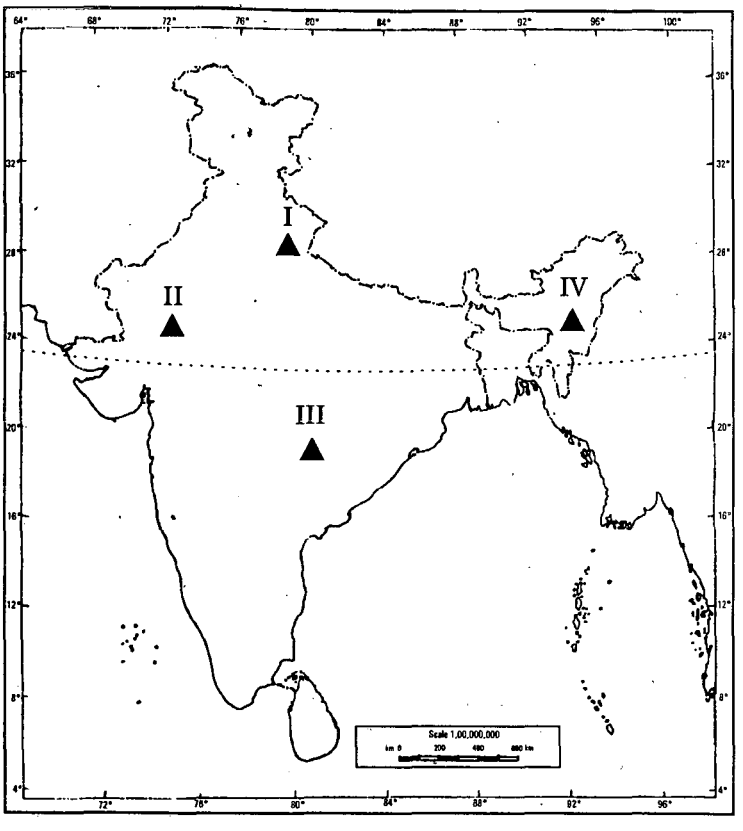

Four National Parks are marked as I, II, III and IV on the map of India given below. Identify the location of Kanha and Kaziranga National Parks respectively.

(A) I and II

(B) III and IV

(C) I and III

(D) II and IV

FOR VISUALLY IMPAIRED CANDIDATES ONLY

Which of the following are the leading producer states in copper and bauxite respectively ?

(A) Rajasthan and Madhya Pradesh

(B) Madhya Pradesh and Odisha

(C) Odisha and Gujarat

(D) Odisha and Madhya Pradesh

44.

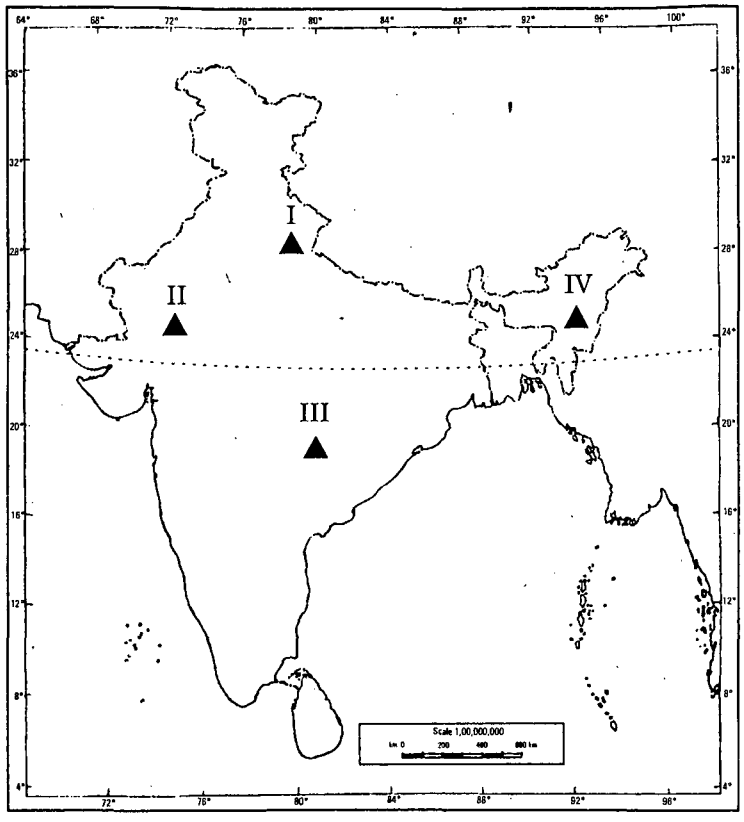

नीचे दिए गए भारत के मानचित्र पर चार राष्ट्रीय उद्यानों की स्थिति I, II, III व IV से दिखाई गई है । क्रमशः कान्हा और काज़ीरंगा नाम के राष्ट्रीय उद्यानों की स्थिति को पहचानिए ।

(A) I और II

(B) III और IV

(C) I और III

(D) II और IV

केवल दृष्टिबाधित परीक्षार्थियों के लिए

निम्नलिखित में से कौन-से राज्य क्रमशः ताँबे और बॉक्साइट के अग्रणी उत्पादक हैं ?

(A) राजस्थान और मध्य प्रदेश

(B) मध्य प्रदेश और ओडिशा

(C) ओडिशा और गुजरात

(D) ओडिशा और मध्य प्रदेश

45. What could be the two most appropriate reasons for expansion of irrigation in 1970s in India ?

I. Government built many dams and canals.

II. Farmers began to use tube-wells to irrigate their lands.

III. Rainfall was more during those years.

IV. Farmers were supplied with free electricity and diesel by the government.

(A) I and II (B) II and III

(C) III and IV (D) IV and I

46. For which two of the following purposes, is the loan provided to the poor by the Self Help Groups ?

I. For releasing the mortgaged land.

II. For children's marriage.

III. For meeting working capital needs.

IV. For children's education.

(A) I and III (B) I and IV

(C) II and III (D) III and IV

47. Identify the correct statement/statements from the following :

I. The number of persons living below poverty line has declined substantially over the last six decades in India.

II. The proportion of persons living below poverty line has declined substantially.

(A) Both I and II are correct (B) Only II is correct

(C) Only I is correct (D) Both I and II are not correct

48. Match the following :

1.	Gold	a.	ISI
2.	Honey	b.	Hallmark
3.	Pressure cooker	c.	Agmark
4.	Cold drinks	d.	FPO

(A) 1-b, 2-c, 3-a, 4-d (B) 1-a, 2-b, 3-c, 4-d

(C) 1-a, 2-c, 3-b, 4-d (D) 1-b, 2-c, 3-d, 4-a

45. भारत में 1970 के वर्षों में सिंचाई के विस्तार के लिए सबसे अधिक उपयुक्त दो कारण कौन-से हैं ?

I. सरकार ने अनेक बाँध और नहरें बनाईं ।

II. अपनी भूमि की सिंचाई के लिए किसानों ने नलकूपों का उपयोग शुरू कर दिया ।

III. उन वर्षों में वर्षा खूब हुई थी ।

IV. सरकार ने किसानों को बिजली और डीजल मुफ़्त में दिया था ।

(A) I और II (B) II और III

(C) III और IV (D) IV और I

46. निम्नलिखित में से किन दो उद्देश्यों के लिए, स्वयं-सहायता समूहों द्वारा गरीबों को ऋण प्रदान किया जाता है ?

I. गिरवी जमीन को छुड़वाने के लिए ।

II. बच्चों के विवाह के लिए ।

III. कार्यशील पूँजी की ज़रूरतें पूरी करने के लिए ।

IV. बच्चों की शिक्षा के लिए ।

(A) I और III (B) I और IV

(C) II और III (D) III और IV

47. निम्नलिखित में से सही कथन/कथनों को पहचानिए :

I. भारत में विगत छः दशकों में निर्धनता की रेखा से नीचे रहने वाले व्यक्तियों की संख्या काफी घटी है ।

II. निर्धनता की रेखा से नीचे रहने वाले व्यक्तियों का अनुपात काफी घटा है ।

(A) I और II दोनों ही सही हैं (B) केवल II सही है

(C) केवल I सही है (D) I और II दोनों ही ग़लत हैं

48. निम्नलिखित के जोड़े बनाइए :

1.	सोना	a.	आई.एस.आई.
2.	शहद	b.	हॉलमार्क
3.	प्रेशर कुकर	c.	एग्मार्क
4.	शीतल पेय	d.	एफ.पी.ओ.

(A) 1-b, 2-c, 3-a, 4-d (B) 1-a, 2-b, 3-c, 4-d

(C) 1-a, 2-c, 3-b, 4-d (D) 1-b, 2-c, 3-d, 4-a

SECTION III

This section contains 12 questions. A correct answer will earn 3 marks and an un-attempted question will not earn any mark. 1 mark will be deducted for a wrong answer.

49. Which of the following were the outcomes of the Treaty of Vienna of 1815 ?

I. The restoration to power of many of the dynasties deposed by the French Revolution and by Napoleon.

II. A series of states were set up on the boundaries of France.

III. Russia was given some part of Poland.

IV. The recognition of the right of the people to choose whom they would accept as their lawful ruler.

(A) I and III (B) I, II and III

(C) II, III and IV (D) I, III and IV

50. Which three of the following basic rights formed part of "Declaration of the Rights of Women and Citizens" set forth by Olympia de Gouges ?

I. Woman is born free and remains equal to man in rights.

II. The goal of all political associations is the preservation of the natural rights of woman and man.

III. All female and male citizens are not equally entitled to all honours and public employment.

IV. No woman is an exception; she is accused, arrested, and detained in cases determined by law. Women, like men, obey this rigorous law.

(A) I, II and IV (B) I, III and IV

(C) I, II and III (D) II, III and IV

51. Choose the correct sequence which shows the progress of industrialization in England :

I. John Kay invented the flying shuttle.

II. Richard Arkwright's cotton mill.

III. Stephenson designed his first locomotive.

IV. James Watt's steam engine.

(A) II, III, IV, I (B) I, II, III, IV

(C) I, IV, II, III (D) I, II, IV, III

खण्ड III

इस खण्ड में 12 प्रश्न हैं । सही उत्तर को तीन अंक मिलेंगे और अनुत्तरित प्रश्न को कोई भी अंक नहीं मिलेगा । ग़लत उत्तर के लिए 1 अंक घटा दिया जाएगा ।

49. 1815 की वियना की संधि के निम्नलिखित में से कौन-से परिणाम थे ?

I. फ्राँसीसी क्रांति और नेपोलियन द्वारा हटाए गए बहुत से राजवंशों को पुनः सत्ता सौंपी गई ।

II. फ्राँस की सीमाओं पर कई राज्य कायम कर दिए गए ।

III. रूस को पोलैंड का कुछ भाग दिया गया ।

IV. लोगों के इस अधिकार को मान्यता दी गई, जिसके द्वारा वे अपनी पसंद का वैध शासक चुन सकें ।

(A) I और III
(B) I, II और III
(C) II, III और IV
(D) I, III और IV

50. निम्नलिखित में से कौन-से तीन मौलिक अधिकार ओलम्प्य द गूज की "महिलाओं और नागरिकों के अधिकारों के घोषणा-पत्र" का हिस्सा थे ?

I. औरत जन्मना स्वतंत्र है और अधिकारों में पुरुष के समान है ।

II. सभी राजनीतिक संगठनों का लक्ष्य पुरुष एवं महिला के नैसर्गिक अधिकारों को संरक्षित करना है ।

III. सभी महिला और पुरुष नागरिक, सभी सम्मानों और सार्वजनिक रोजगार के समान रूप से अधिकारी नहीं हैं ।

IV. कोई भी महिला अपवाद नहीं है; वह विधिसम्मत प्रक्रिया द्वारा अपराधी ठहराई जा सकती है, गिरफ्तार और नजरबंद की जा सकती है । पुरुषों की तरह, महिलाएँ भी इस कठोर कानून का पालन करें ।

(A) I, II और IV
(B) I, III और IV
(C) I, II और III
(D) II, III और IV

51. इंगलैड में औद्योगिक प्रगति को दिखाने वाले सही क्रम को चुनिए :

I जॉन के ने फ्लाइंग शटल का आविष्कार किया ।

II रिचर्ड आर्कराइट का सूती कारखाना ।

III स्टीफेन्सन ने पहला लोकोमोटिव इंजन बनाया ।

IV जेम्सवाट का भाप-इंजन ।

(A) II, III, IV, I
(B) I, II, III, IV
(C) I, IV, II, III
(D) I, II, IV, III

52. Consider the following statements and identify the three which are true for pressure groups :

I. Pressure groups work for the welfare of the people at large.

II. Pressure groups are organizations formed when people of common interest, occupation or aspiration come together to achieve a common goal.

III. Pressure groups try to influence the policies of government.

IV. Pressure groups do not contest elections to gain power.

(A) I, II and IV (B) I, II and III

(C) III, IV and I (D) II, III and IV

53. Which of the following rights are guaranteed to citizens by the Constitution of South Africa ?

I. Right to privacy.

II. Right to an environment that is not harmful to their health or well-being.

III. Right to support the apartheid.

IV. Right to have access to adequate housing.

(A) I, II, III and IV (B) II and III

(C) I, II and IV (D) I, II and III

54. Consider the following statements and choose the three which are true for Judiciary in India :

I. Supreme Court is the highest court of appeal in India.

II. Supreme Court controls the judicial administration in the country.

III. Supreme Court makes laws on the advice of the Parliament.

IV. Supreme Court is not under the control of legislature or executive.

(A) I, III and IV (B) II, III and IV

(C) I, II and IV (D) I, II and III

52. निम्नलिखित कथनों पर विचार कीजिए और उन तीन को पहचानिए जो दबाव समूहों के विषय में सही हैं :

I. दबाव समूह जन सामान्य के कल्याण के लिए काम करते हैं ।

II. दबाव समूह जैसे संगठन तब बनते हैं, जब समान हितों, व्यवसाय या आकांक्षाओं वाले लोग किसी समान लक्ष्य को पाने के लिए इकट्ठा होते हैं ।

III. दबाव समूह सरकारी नीतियों को प्रभावित करने की कोशिश करते हैं ।

IV. दबाव समूह सत्ता हथियाने के लिए चुनाव नहीं लड़ते हैं ।

(A) I, II और IV (B) I, II और III

(C) III, IV और I (D) II, III और IV

53. दक्षिण अफ्रीका के संविधान द्वारा नागरिकों को निम्नलिखित में से किन अधिकारों की गारंटी दी गई है ?

I. निजता का अधिकार

II. ऐसे वातावरण का अधिकार जो उनके स्वास्थ्य के लिए हानिकारक न हो ।

III. रंगभेद की नीति को समर्थन देने का अधिकार ।

IV. पर्याप्त आवास की सुविधा मिलने का अधिकार ।

(A) I, II, III और IV (B) II और III

(C) I, II और IV (D) I, II और III

54. निम्नलिखित कथनों पर विचार कीजिए और उन तीन को चुनिए जो भारत में न्यायपालिका के विषय में सही हैं :

I. सर्वोच्च न्यायालय भारत में अपील का सबसे बड़ा न्यायालय है ।

II. सर्वोच्च न्यायालय देश में न्यायिक प्रशासन को नियंत्रित करता है ।

III. सर्वोच्च न्यायालय संसद की सलाह पर कानून बनाता है ।

IV. सर्वोच्च न्यायालय विधायिका या कार्यपालिका के नियंत्रण में नहीं है ।

(A) I, III और IV (B) II, III और IV

(C) I, II और IV (D) I, II और III

55. What are the positive outcomes of migration both from rural areas to urban and between urban areas ?

I. More cash circulation in rural areas.

II. Higher skills among the urban migrants.

III. Increase in urban population.

IV. Better housing conditions in rural areas.

(A) I, II and IV (B) I, II and III

(C) II, III and IV (D) I, III and IV

56. Study the facts about the climate of India given below :

I. The differential heating and cooling system of land and water.

II. The arrival of Western disturbances in Northern India in winter.

III. The shift of the position of Inter Tropical Convergence Zone (ITCZ).

IV. Origin of cyclones in the Bay of Bengal.

V. The Tibetan plateau gets intensely heated.

Which of the facts given above are related to the mechanism of monsoons ?

(A) I, II and III (B) I, III and V

(C) II, III and V (D) III, IV and V

57. What are the main considerations for setting up a cement factory in India ?

I. Access to the raw materials like gypsum, limestone, and sand.

II. Location near urban areas where there is demand for cement.

III. Access to ports so that cement can be exported.

IV. Availability of cheap and good transport.

(A) I, II and IV (B) I, II and III

(C) II, III and IV (D) I, III and IV

55. ग्रामीण क्षेत्रों से नगरीय क्षेत्रों में प्रवास तथा नगरीय क्षेत्रों के बीच प्रवास के सकारात्मक परिणाम कौन-से हैं ?

I. ग्रामीण क्षेत्रों में और अधिक नक़दी का संचलन ।

II. नगरीय प्रवासियों में अधिक कौशल ।

III. नगरीय जनसंख्या में वृद्धि ।

IV. ग्रामीण क्षेत्रों में अच्छे मकानों की सुविधा ।

(A) I, II और IV (B) I, II और III

(C) II, III और IV (D) I, III और IV

56. भारत की जलवायु के विषय में नीचे दिए गए तथ्यों का अध्ययन कीजिए :

I. स्थल और जल के गर्म और ठंडे होने की विभेदी प्रक्रिया ।

II. शीतऋतु में उत्तर भारत में पश्चिमी विक्षोभों का आगमन ।

III. अंतः उष्णकटिबंधीय अभिसरण क्षेत्र की स्थिति का खिसकना ।

IV. बंगाल की खाड़ी में चक्रवातों की उत्पत्ति ।

V. तिब्बत का पठार बहुत अधिक गर्म हो जाता है ।

ऊपर दिए गए तथ्यों में से कौन-से मानसून की प्रक्रिया से सम्बन्धित हैं ?

(A) I, II और III (B) I, III और V

(C) II, III और V (D) III, IV और V

57. भारत में सीमेंट का कारखाना लगाने के लिए किन मुख्य बातों का ध्यान रखना होता है ?

I. जिप्सम, चूने का पत्थर और बालू जैसे कच्चे माल की उपलब्धता ।

II. नगरीय क्षेत्रों के निकट स्थिति, जहाँ सीमेंट की बहुत माँग होती है ।

III. समुद्री पत्तनों से निकटता, जहाँ से सीमेंट का निर्यात हो सके ।

IV. सस्ते और अच्छे परिवहन की उपलब्धता ।

(A) I, II और IV (B) I, II और III

(C) II, III और IV (D) I, III और IV

58.

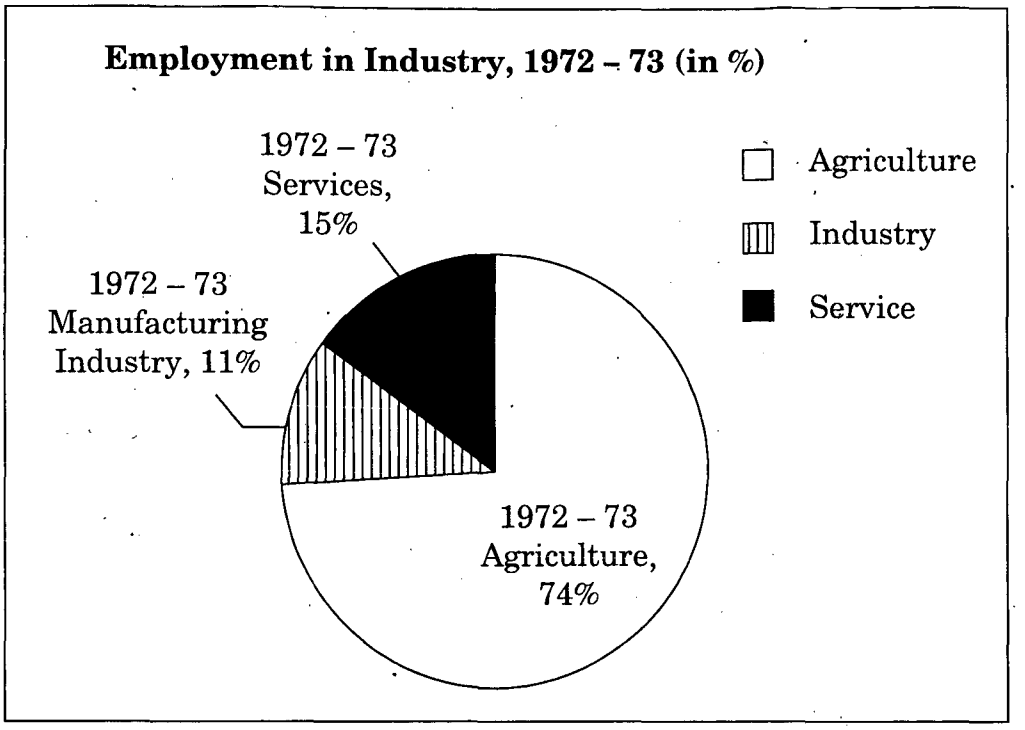

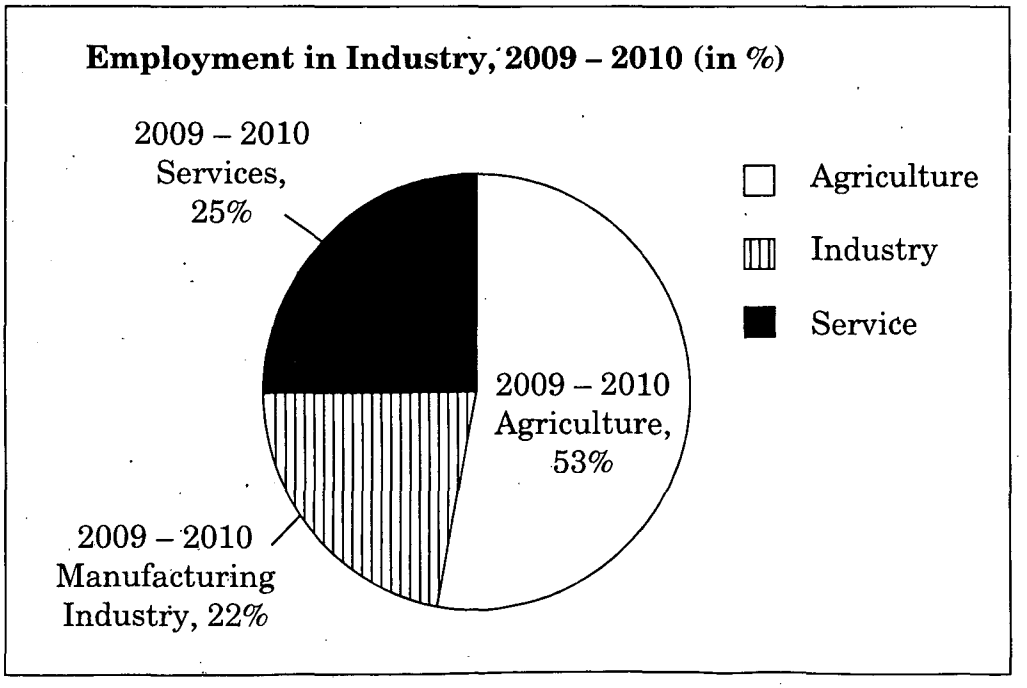

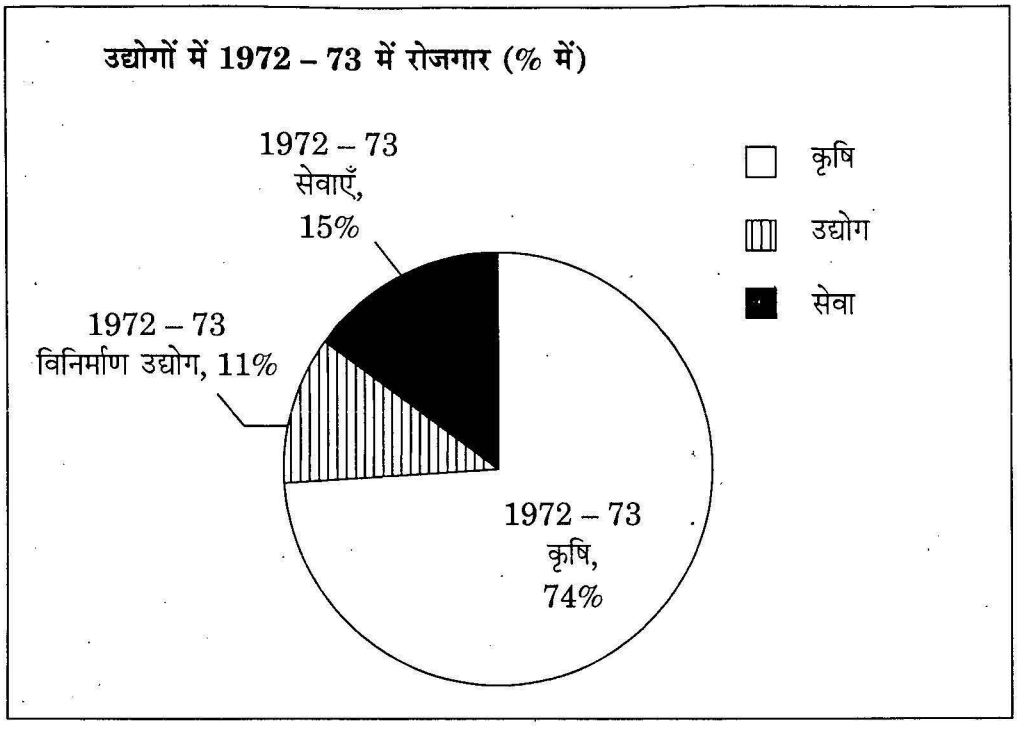

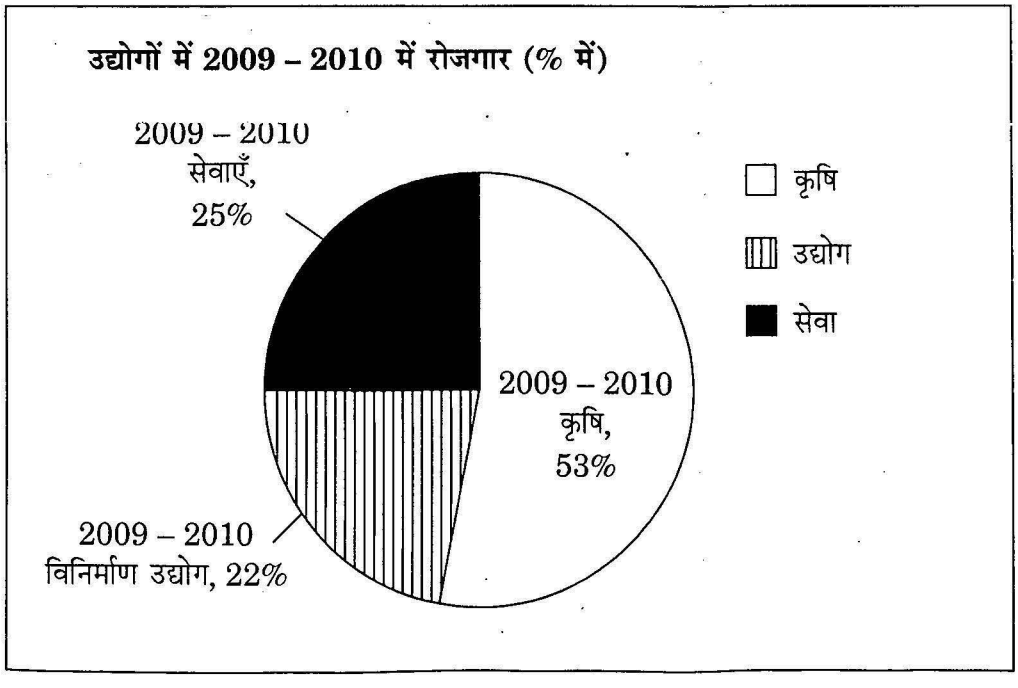

Study the two diagrams given below which show the employment shares of three sectors in India. Choose the appropriate option based on the four statements given below :

58. भारत में रोजगार के तीन क्षेत्रों के हिस्से को दिखाने वाले नीचे दिए गए दो आरेखों का अध्ययन कीजिए । नीचे दिए गए चार कथनों के आधार पर उपयुक्त विकल्प चुनिए :

I. The proportion of workers employed in Service sector has declined over the years.

II. The employment share of Agriculture sector has not increased over the period 1972 – 73 to 2009 – 2010.

III. The Service sector performed much better than all other sectors.

IV. The Manufacturing sector has increased its share of employment over the years.

(A) II and IV (B) I, II and IV

(C) II and III (D) II, III and IV

FOR VISUALLY IMPAIRED CANDIDATES ONLY

Read the following table and choose the appropriate answer.

Sectoral Employment in Percentage

Sectors	1972 – 73	2009 – 2010
Agriculture	74	53
Industry	11	22
Services	15	25

I. The Service sector performed much better than all other sectors.

II. The employment share of Agriculture sector has not increased over the period 1972 – 73 to 2009 – 2010.

III. The proportion of workers employed in Service sector has declined over the years.

IV. The Manufacturing sector has increased its share of employment over the years.

(A) II and IV (B) I, II and III

(C) II and III (D) II, III and IV

I. विगत वर्षों में सेवा क्षेत्र में कार्यरत श्रमिकों के अनुपात में कमी हुई है ।

II. 1972 – 73 व 2009 – 2010 की अवधि में कृषि क्षेत्र में रोजगार का हिस्सा बढ़ा नहीं है ।

III. अन्य सभी क्षेत्रों की तुलना में सेवा क्षेत्र की उपलब्धियाँ बेहतर हैं ।

IV. विगत वर्षों में विनिर्माण क्षेत्र में रोजगार का हिस्सा बढ़ा है ।

(A) II और IV (B) I, II और III

(C) II और III (D) II, III और IV

केवल दृष्टिबाधित परीक्षार्थियों के लिए

निम्नलिखित सारणी को पढ़िए और उपयुक्त उत्तर चुनिए :

क्षेत्रवार रोजगार प्रतिशत में

क्षेत्र	1972 – 73	2009 – 2010
कृषि	74	53
विनिर्माण क्षेत्र	11	22
सेवाएँ	15	25

I. अन्य सभी क्षेत्रों की तुलना में सेवा क्षेत्र की उपलब्धि बेहतर है ।

II. 1972 – 73 और 2009 – 2010 की अवधि में कृषि क्षेत्र में रोजगार का हिस्सा नहीं बढ़ा है ।

III. विगत वर्षों में सेवा क्षेत्र में कार्यरत श्रमिकों का अनुपात घटा है ।

IV. विगत वर्षों में विनिर्माण क्षेत्र में रोजगार का हिस्सा बढ़ा है ।

(A) II और IV (B) I, II और III

(C) II और III (D) II, III और IV

59. Suppose rice of a particular quality is purchased by the government for ₹ 2000 per quintal, it is sold at ₹ 15 per kilogram in the Fair Price ration shops. What would be the subsidy per quintal ?

(A) ₹ 500 (B) ₹ 600

(C) ₹ 400 (D) ₹ 300

60. Which of the following are the outcomes of setting up a multinational company ?

I. New jobs are created.

II. Increase in investment.

III. Inflow of new technologies.

IV. Promotes small industries.

(A) II, III and IV (B) I, II and III

(C) I, III and IV (D) I, II and IV

59. मान लीजिए एक विशेष क़िस्म का चावल सरकार द्वारा ₹ 2,000 प्रति क्विंटल की दर से खरीदा गया है, इसे राशन की उचित दर की दुकानों पर ₹ 15 प्रति किलोग्राम की दर से बेचा गया है । प्रति क्विंटल सहायिकी कितनी होगी ?

(A) ₹ 500 (B) ₹ 600

(C) ₹ 400 (D) ₹ 300

60. बहुराष्ट्रीय कंपनी स्थापित करने से निम्नलिखित में से कौन-से परिणाम निकलते हैं ?

I. नए रोजगार की उत्पत्ति ।

II. निवेश में वृद्धि ।

III. नई प्रौद्योगिकी का आना ।

IV. लघु उद्योगों को बढ़ावा ।

(A) II, III और IV (B) I, II और III

(C) I, III और IV (D) I, II और IV

उत्तर-पत्र पर लिखने के लिए निर्देश
Instructions for writing on the Answer Sheet

1. Read the questions carefully before answering them. For each question there are four options (A), (B), (C) and (D). Only one of these is correct.
2. Choose the option which you think best answers the question.
3. Then find the corresponding question number on the Answer Sheet and fill in the bubble of your choice.
4. Use Blue/Black ball point pen to fill the answer sheet.
5. Apart from filling in the bubbles for answers and roll number, do not write anything else on the Answer Sheet.
6. Extra space is provided in the question paper for rough work.

How to answer a Multiple - Choice Question : The following example illustrates the correct way of answering multiple choice question.

Example :

Question : Which of the following rights was denied to women during the liberal movement of 1848 ?

(A) Forming political associations

(B) Holding political meetings

(C) Casting their vote in elections

(D) Applying for government jobs

Answer : The answer to this question is option (C). You have to mark it on the Answer Sheet as shown.

(A) (B) (C) (D)

○ ○ ● ○

1. प्रश्नों के उत्तर देने से पहले उन्हें सावधानी से पढ़ें । प्रत्येक प्रश्न के लिए चार विकल्प (A), (B), (C) और (D) दिए गए हैं । इनमें से से केवल एक विकल्प सही है ।
2. उसी विकल्प को चुनिए जिसे आप उत्तर के लिए सबसे उत्तम समझते हैं ।
3. इसके बाद सम्बन्धित प्रश्न संख्या को अपने उत्तर-पत्र पर ढूँढ़िए और उसे अपनी पसंद के गोले में भरिए ।
4. अपने उत्तर-पत्र में भरने के लिए नीले/काले बॉल पॉइंट पेन का प्रयोग करें ।
5. उत्तरों के लिए गोलों के भरने तथा रोल नम्बर के अतिरिक्त उत्तर-पत्र पर कुछ न लिखिए ।
6. रफ कार्य के लिए प्रश्न-पत्र पर अतिरिक्त स्थान दिया गया है ।

बहुविकल्पीय प्रश्नों के उत्तर कैसे दें :

बहुविकल्पीय प्रश्नों का उत्तर लिखने का सही तरीका निम्नलिखित उदाहरण से स्पष्ट होता है :

उदाहरण :

प्रश्न : 1848 के उदारवादी आंदोलन के दौरान महिलाओं को निम्नलिखित में से कौन-सा अधिकार नहीं दिया गया था ?

(A) राजनीतिक संघ बनाना

(B) राजनीतिक बैठकें आयोजित करना

(C) चुनाओं में मतदान करना

(D) सरकारी नौकरियों के लिए आवेदन करना

उत्तर : इस प्रश्न का उत्तर विकल्प (C) है । आपको इसे दिखाए गए तरीके से उत्तर-पत्र पर अंकित करना है ।

(A) (B) (C) (D)

○ ○ ● ○

SEAL